دفترچه آزمون تیزهوشان

ششم به هفتم

سال تحصیلی ۱۳۹۸-۱۳۹۷

+ پاسخ نامه کلیدی

ماجد

موشکی و ریاضی ماجد

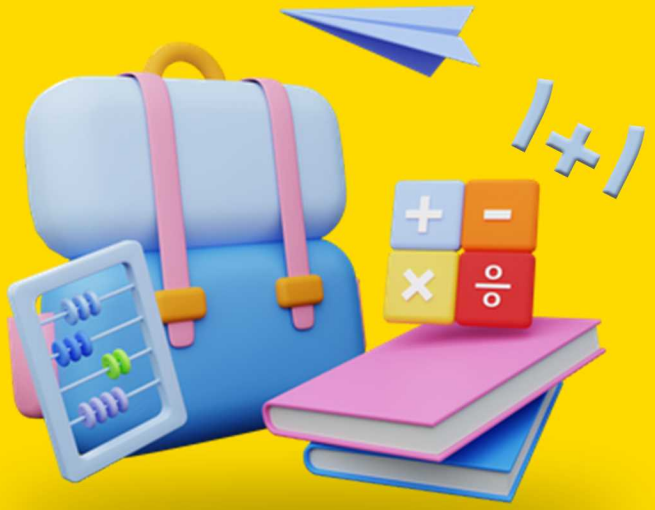

۰۴۱-۳۳۳۷۴۸۹۵

majedmath.com

جمهوری اسلامی ایران

وزارت آموزش و پرورش

مرکز سنجش آموزش و پرورش

سنجش و پذیرش داوطلبان ورود به دبیرستان های دوره اول متوسطه

استعدادهای درخشان (پایه هفتم) سال تحصیلی ۹۸ - ۱۳۹۷

دفترچه سوالات چند گزینه ای

تعداد سوالات چند گزینه ای: ۶۰ سوال

مدت پاسخگویی به سوالات چند گزینه ای: ۵۰ دقیقه

۱- برای هر پاسخ غلط به میزان $\frac{1}{3}$ از نمره کل آزمون کسر می گردد.

۲- در صورتی که برای سوالی بیش از یک پاسخ داده شود ، به آن سوال نمره منفی تعلق می گیرد.

۳- تعداد ۵ سوال تشریحی در برگه ای جداگانه توزیع می شود که باید در همان جا پاسخ داده شود.

۴- مدت پاسخگویی به سوالات تشریحی ۱۰ دقیقه می باشد.

۵- سوالات تشریحی نمره منفی ندارند.

نام: نام پدر:

نام خانوادگی: شماره داوطلبی:

@majedmath_official

مؤسسه هوش و ریاضی ماجد

بسمه تعالی

داوطلب گرامی

ابتدا مشخصات خود را در بالای صفحه کنترل نموده و سپس پایین پاسخ برگ را تکمیل و امضا نمایید. آزمونی که در اختیار دارید دارای ۶۰ سوال تصویری چند گزینه ای است. در هر سوال ، شکلی را می بینید که قسمتی از آن حذف شده است. در پایین هر شکل ، تعدادی تصویر وجود دارد که با شماره مشخص شده اند و فقط یکی از آن ها از هر لحاظ برای پر کردن محل خالی مناسب است. شما باید تصویر مناسب را پیدا کنید و در پاسخ برگ ، خانه مربوط به آن را با مداد مشکی نرم کاملا پر نمایید.

سوالات آزمون از آسان به دشوار مرتب شده اند. اگر به چند سوال اول خوب دقت کنید ، پیدا کردن پاسخ سوالات بعدی آسان تر خواهد بود. اگر خواستید جواب خود را عوض کنید ، در پاسخ برگ علامت قبلی را پاک کنید و خانه درست را با مداد مشکی نرم کاملا پر نمایید. روی سوالات دشوار وقت خود را تلف نکنید. برای انجام این آزمون ۵۰ دقیقه وقت دارید. در پایان آزمون ، پاسخ برگ و دفترچه سوالات را تحویل دهید.

توجه:

برای هر پاسخ غلط به میزان $\frac{1}{3}$ از نمره کل آزمون کسر می گردد.

موفق باشید

۰۴۱- ۳۳۳۷۴۸۹۵ ۰۹۰۳ ۴۳۲۱ ۷۹۳ majedmath.com

سوال ۱

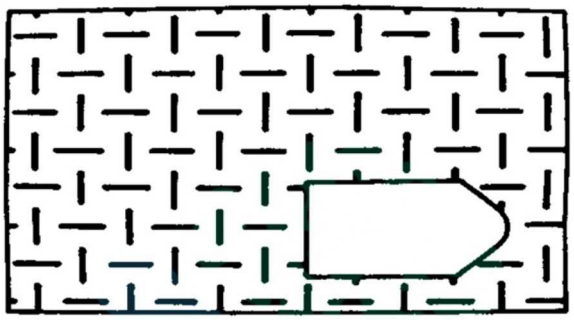

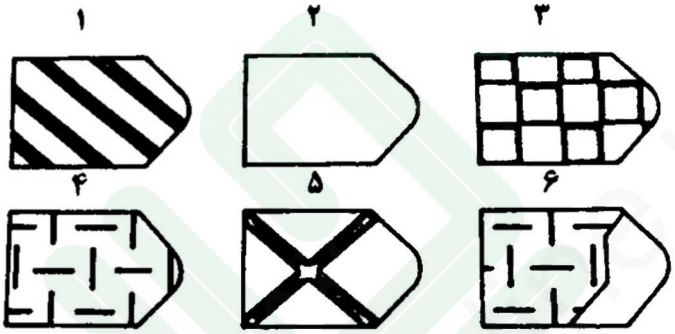

سوال ۲

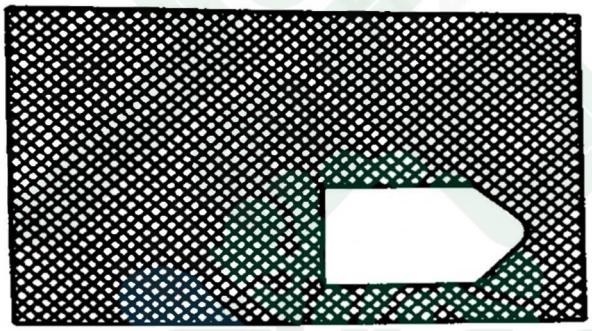

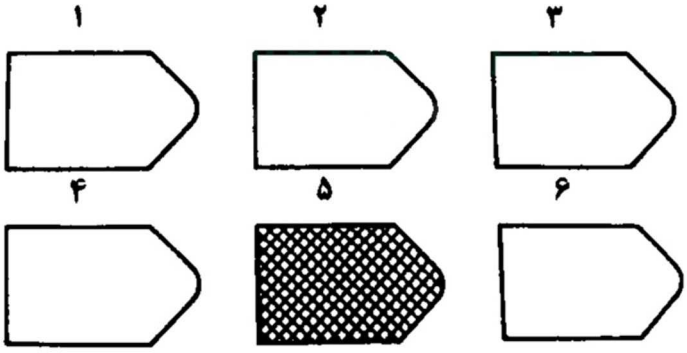

@majedmath_official

مؤسسه هوش و ریاضی ماجد

سوال ۳

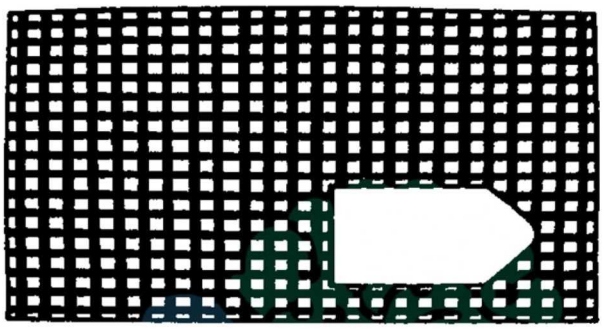

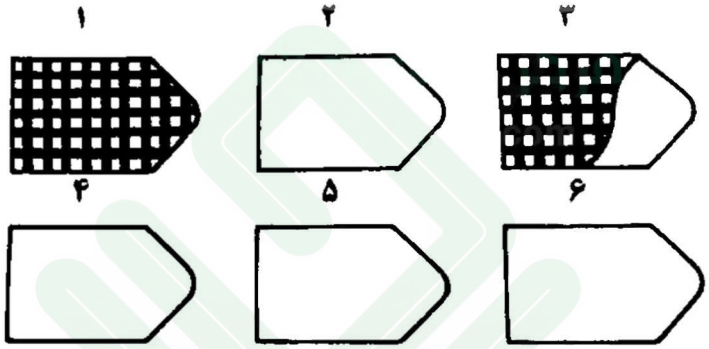

سوال ۴

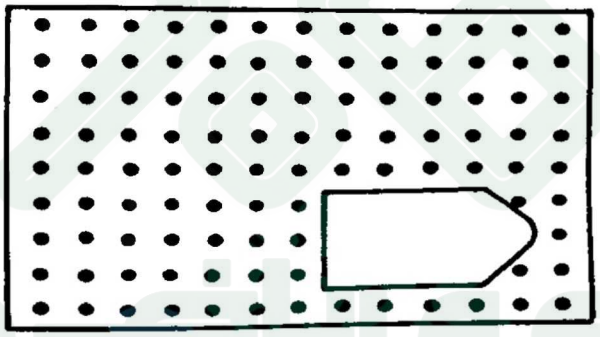

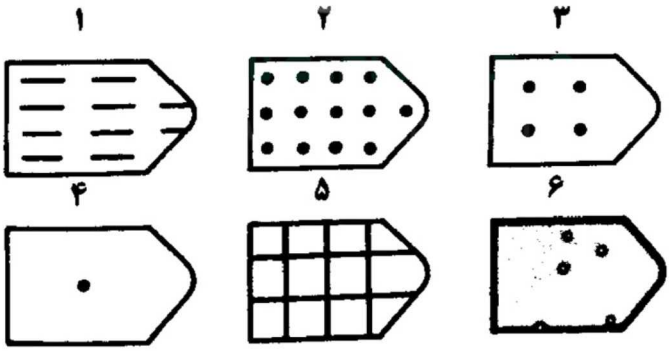

۰۴۱- ۳۳۳۷۴۸۹۵ ۰۹۰۳ ۴۳۲۱ ۷۹۳ majedmath.com

سوال ۵

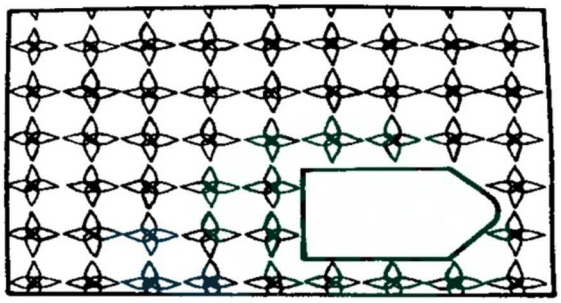

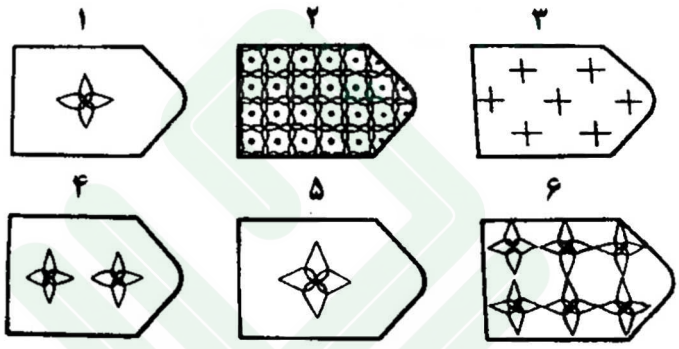

سوال ۶

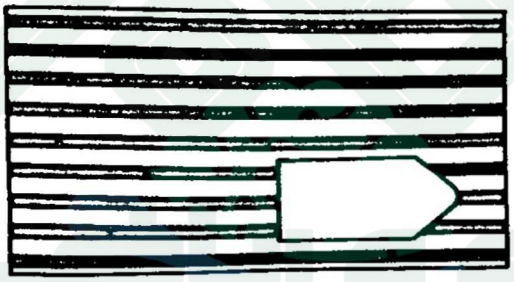

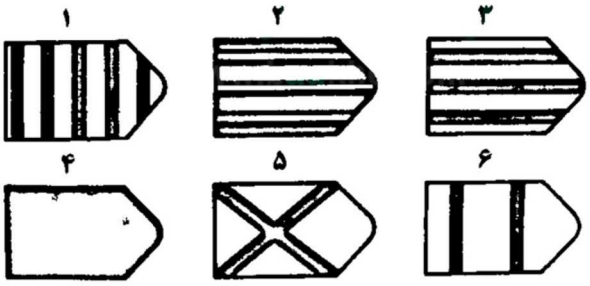

@majedmath_official

مؤسسه هوش و ریاضی ماجد

سوال ۷

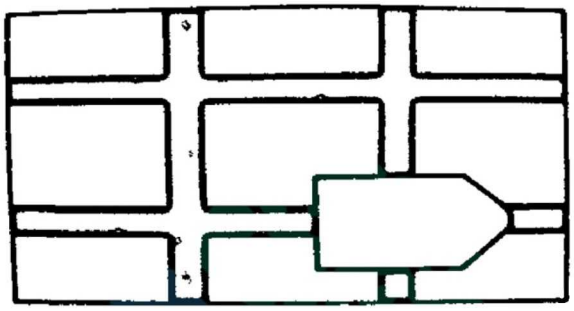

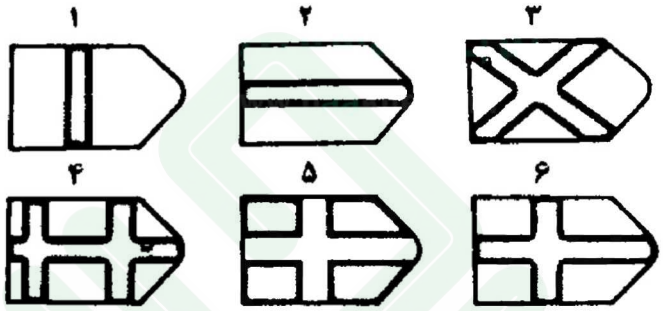

سوال ۸

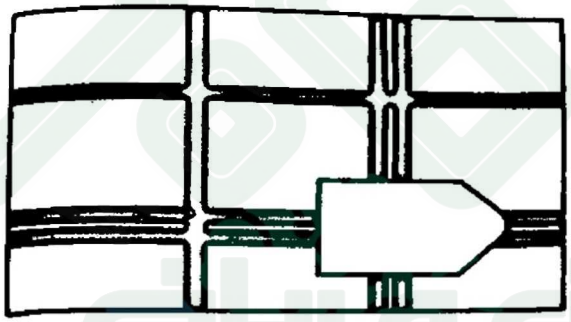

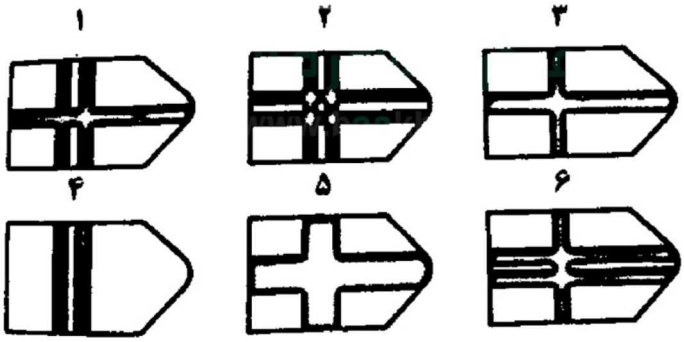

۰۴۱- ۳۳۳۷۴۸۹۵ ۰۹۰۳ ۴۳۲۱ ۷۹۳ majedmath.com

سوال ۹

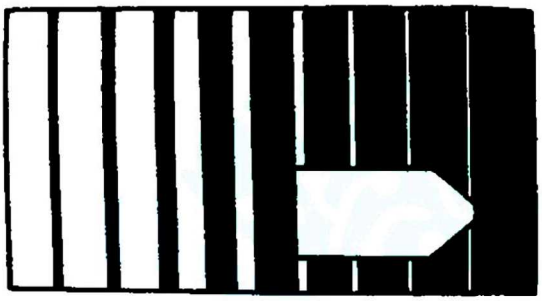

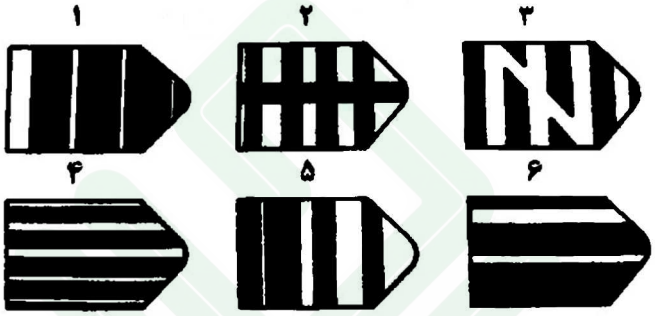

سوال ۱۰

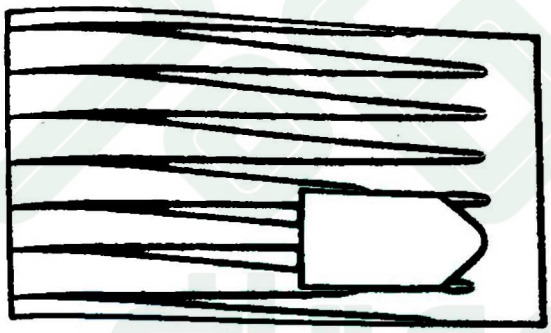

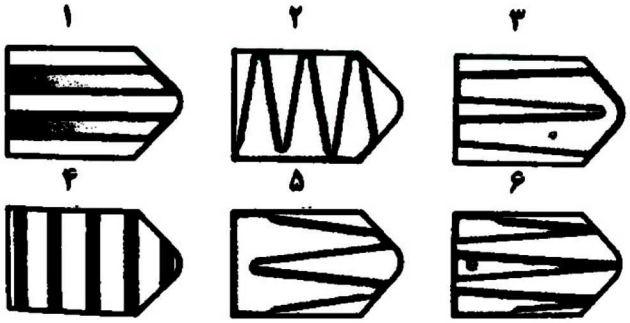

@majedmath_official

مؤسسه هوش و ریاضی ماجد

سوال ۱۱

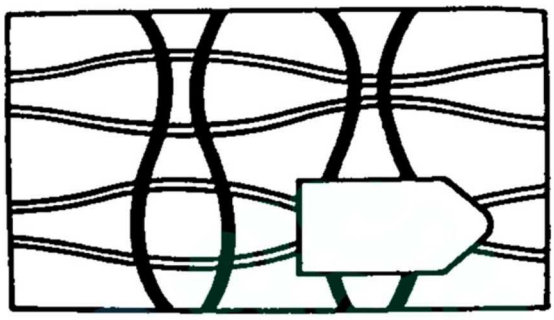

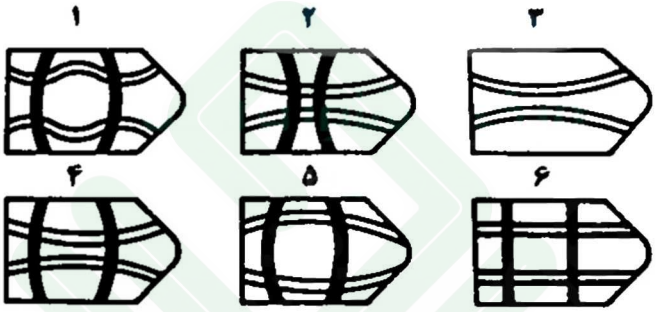

سوال ۱۲

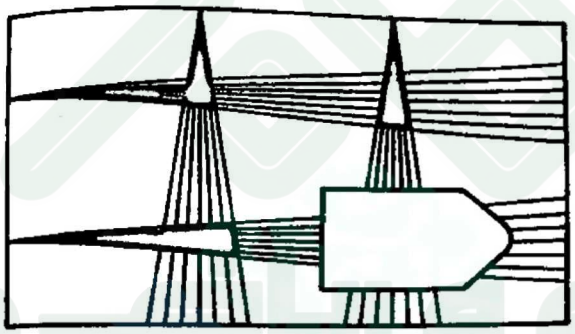

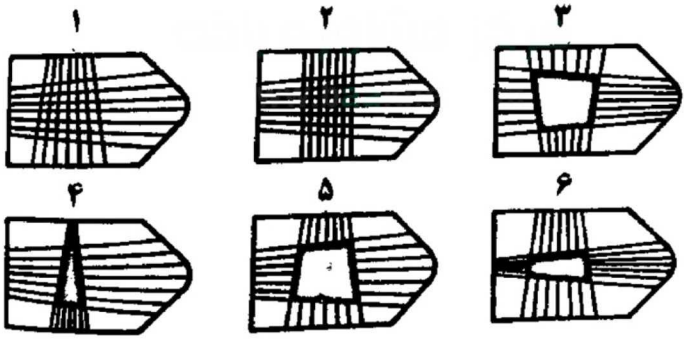

majedmath.com ۰۹۰۳ ۴۳۲۱ ۷۹۳ ۰۴۱- ۳۳۳۷۴۸۹۵

سوال ۱۳

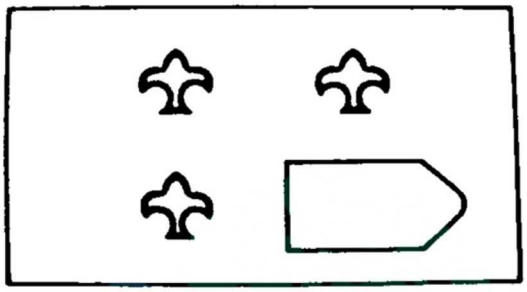

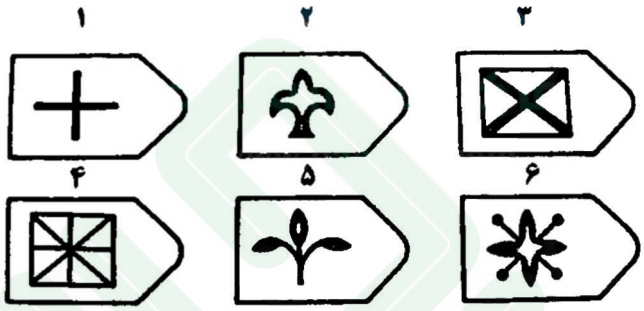

سوال ۱۴

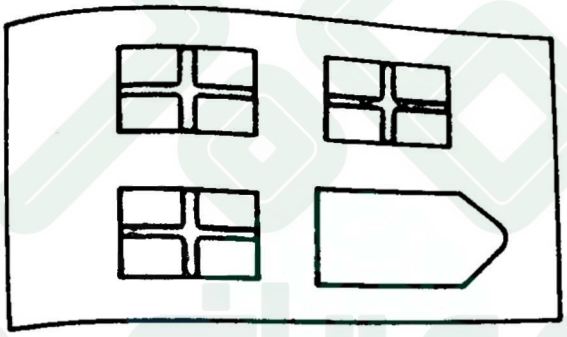

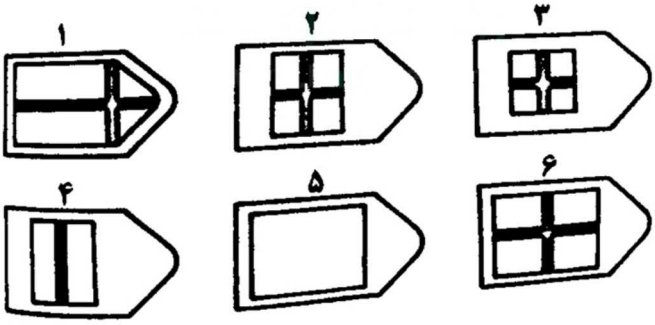

@majedmath_official

مؤسسه هوش و ریاضی ماجد

سوال ۱۵

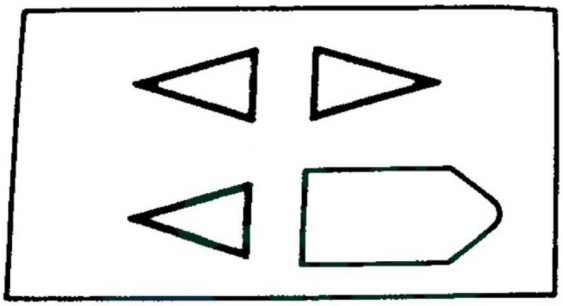

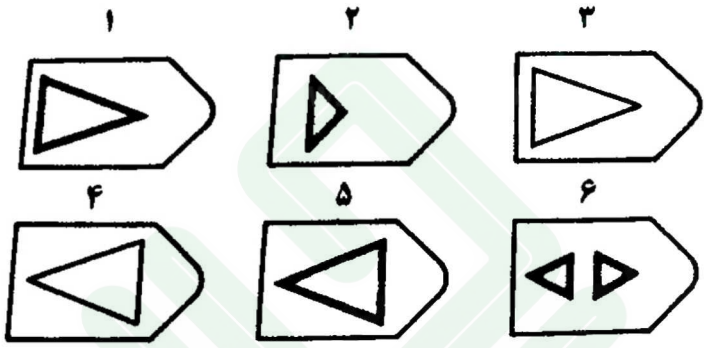

سوال ۱۶

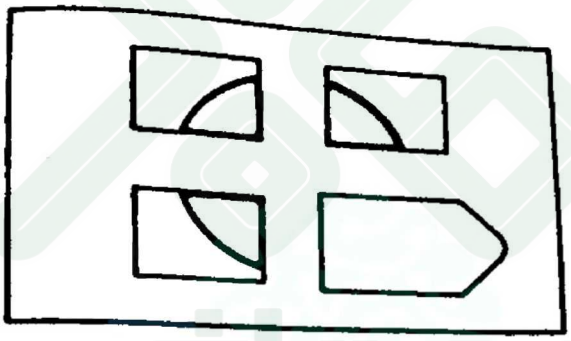

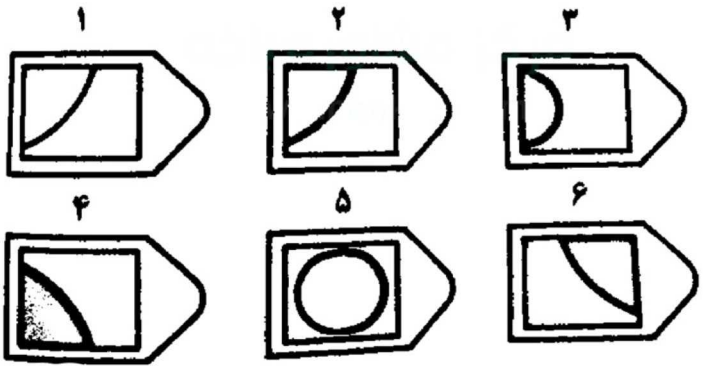

majedmath.com ۰۹۰۳ ۴۳۲۱ ۷۹۳ ۰۴۱- ۳۳۳۷۴۸۹۵

سوال ۱۷

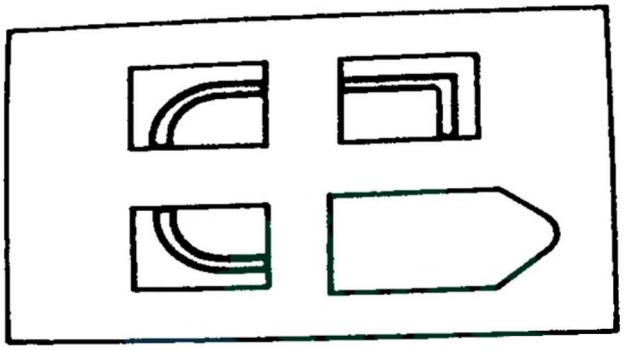

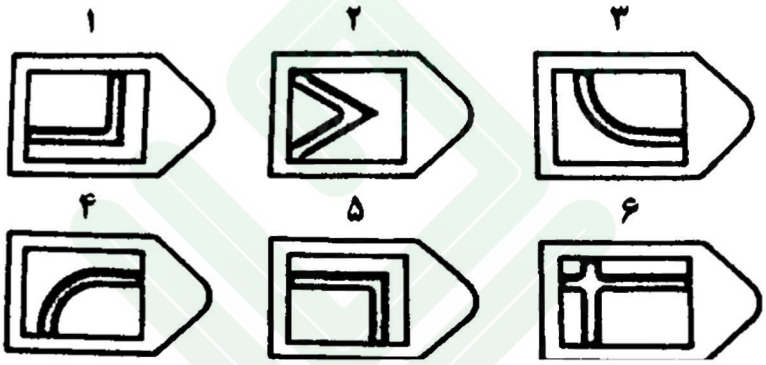

سوال ۱۸

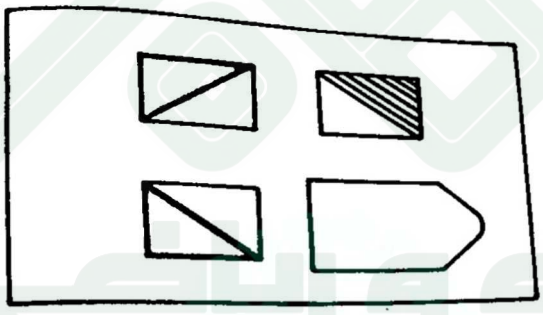

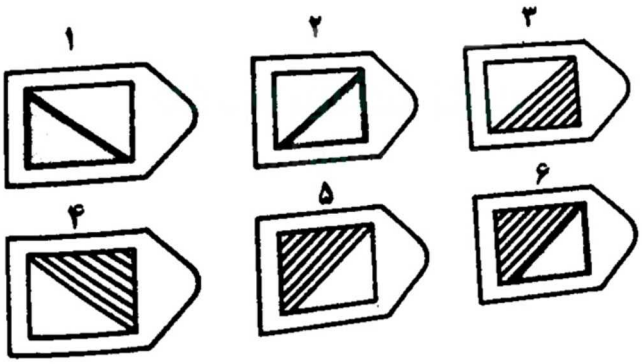

@majedmath_official

مؤسسه هوش و ریاضی ماجد

سوال ۱۹

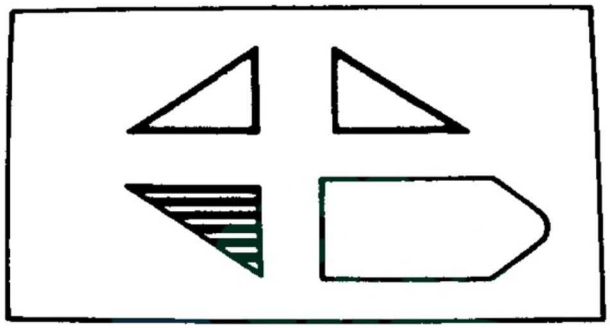

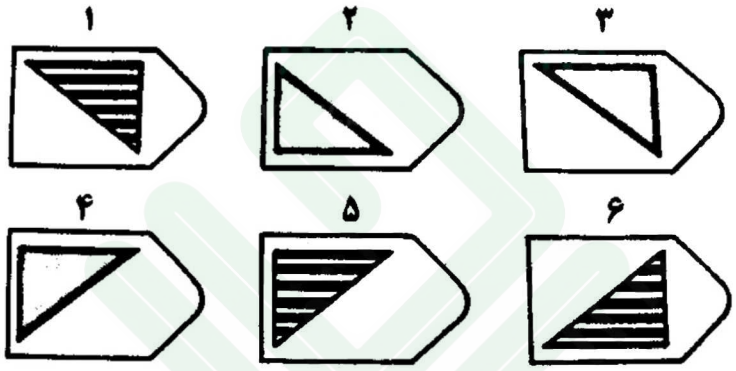

سوال ۲۰

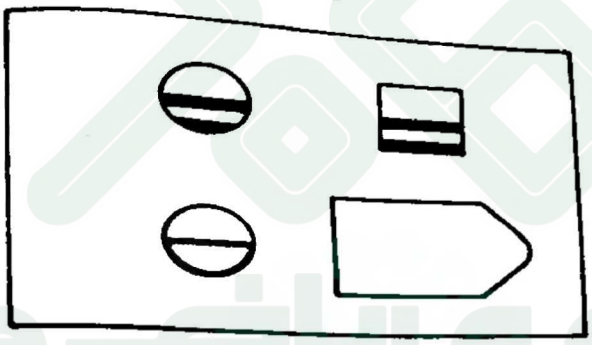

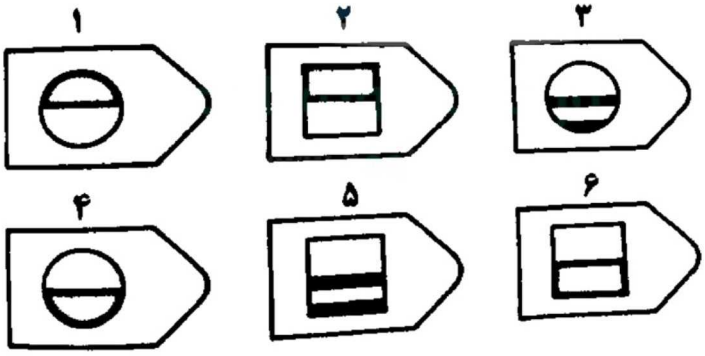

majedmath.com ۰۹۰۳ ۴۳۲۱ ۷۹۳ ۰۴۱- ۳۳۳۷۴۸۹۵

سوال ۲۱

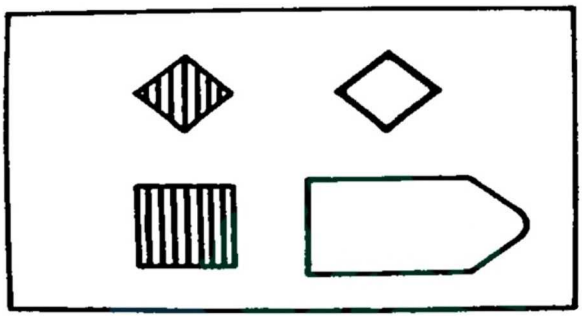

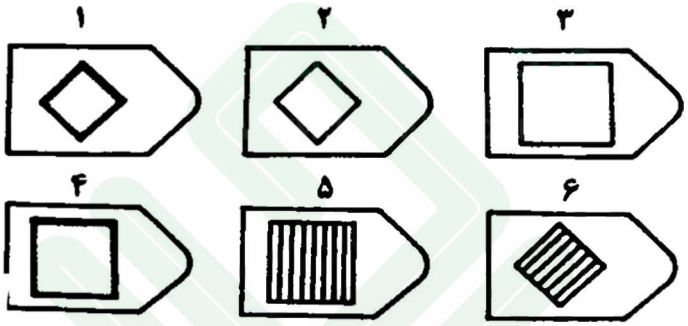

سوال ۲۲

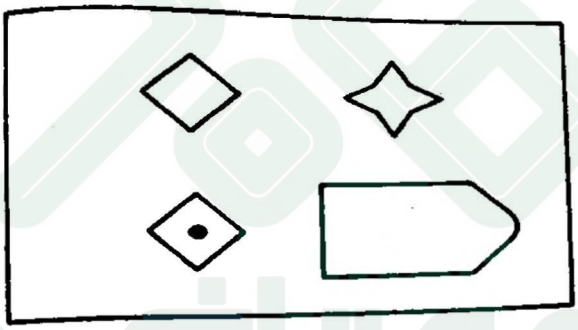

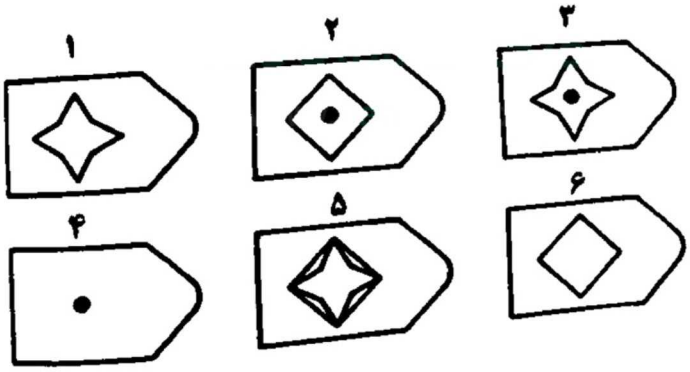

@majedmath_official

مؤسسه هوش و ریاضی ماجد

سوال ۲۳

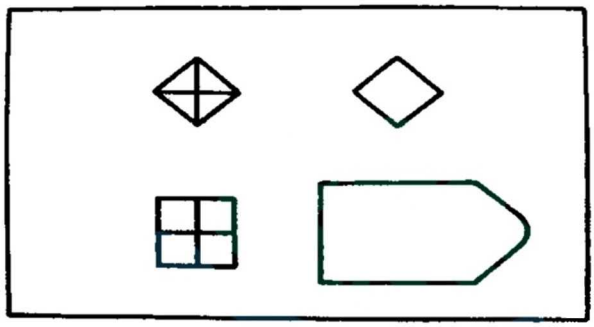

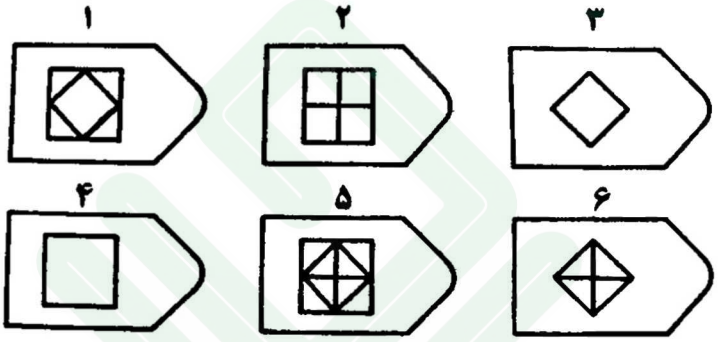

سوال ۲۴

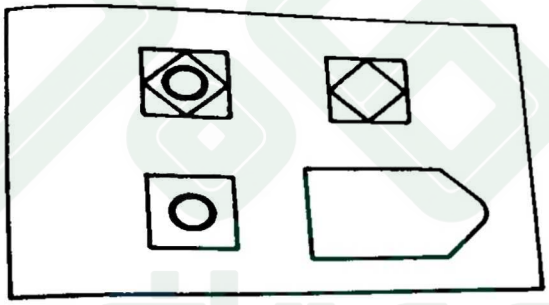

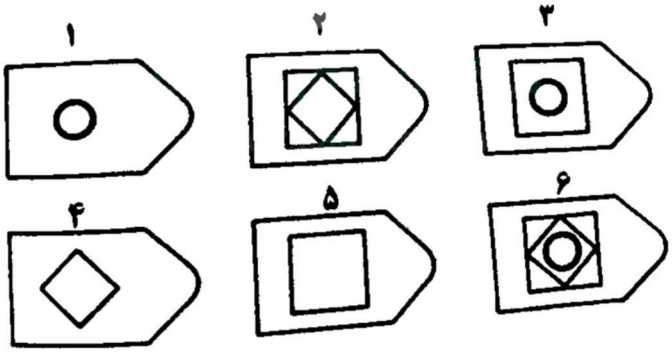

majedmath.com ۰۹۰۳ ۴۳۲۱ ۷۹۳ ۰۴۱- ۳۳۳۷۴۸۹۵

سوال ۲۵

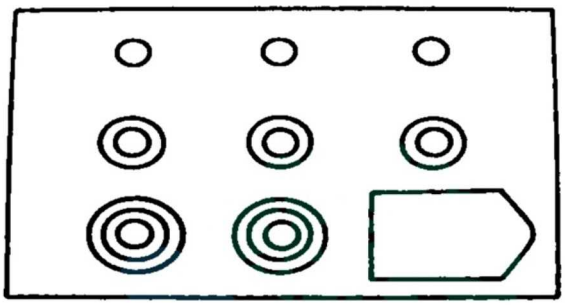

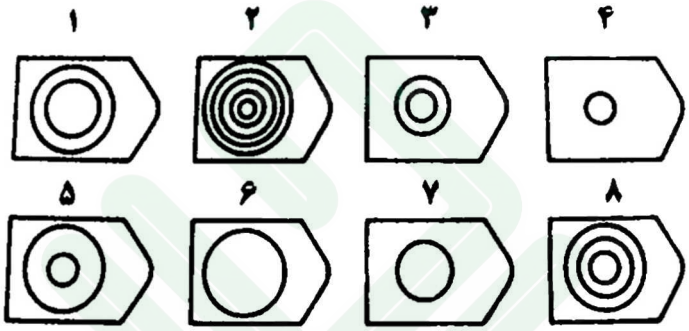

سوال ۲۶

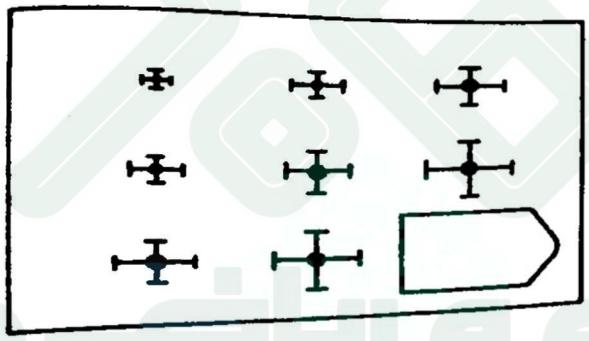

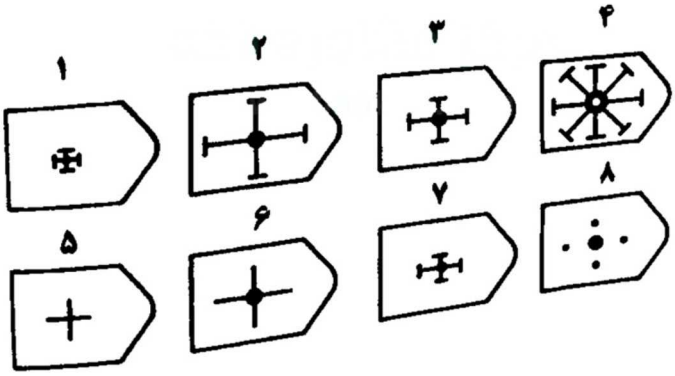

@majedmath_official

مؤسسه هوش و ریاضی ماجد

سوال ۲۷

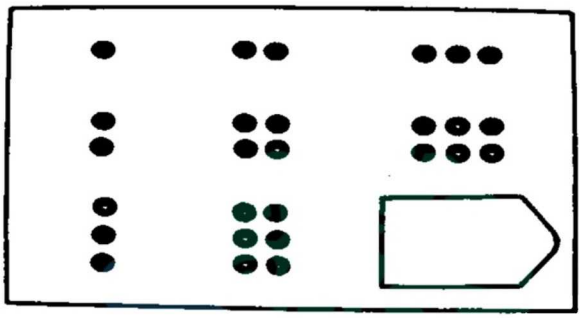

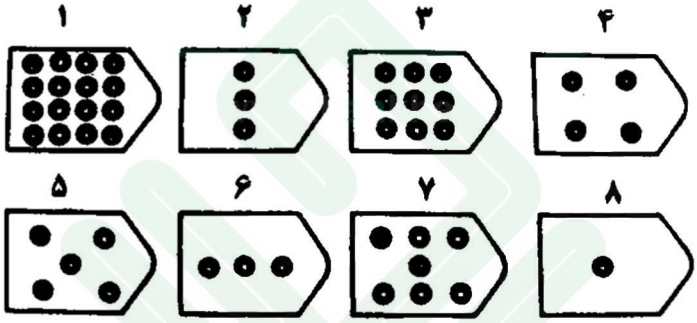

سوال ۲۸

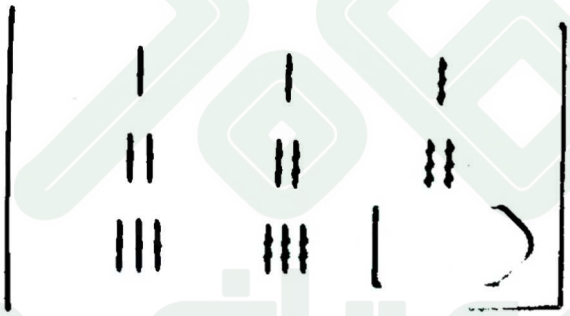

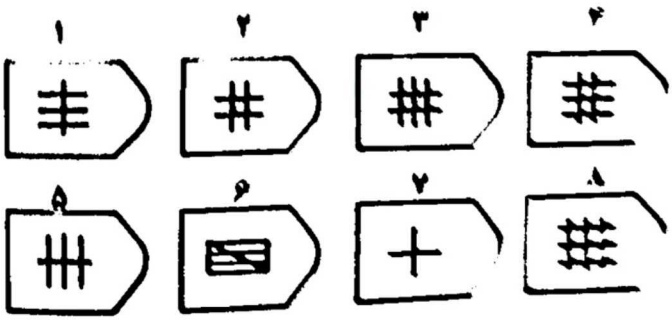

۰۴۱- ۳۳۳۷۴۸۹۵ ۰۹۰۳ ۴۳۲۱ ۷۹۳ majedmath.com

سوال ۲۹

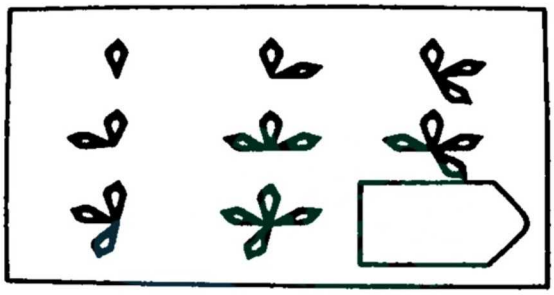

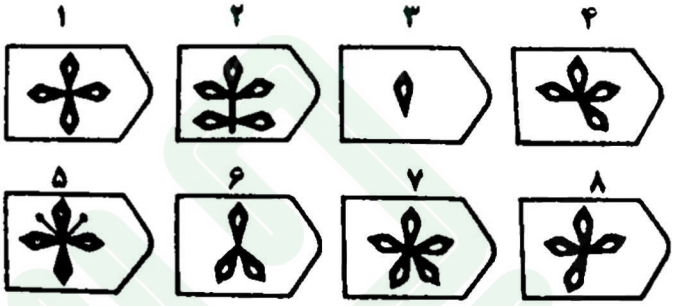

سوال ۳۰

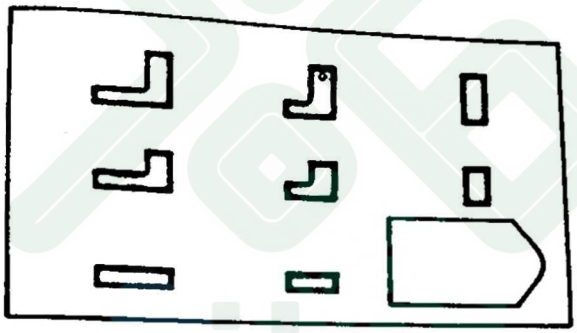

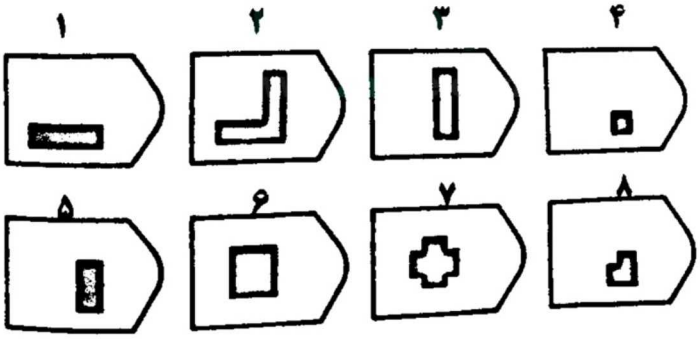

@majedmath_official

مؤسسه هوش و ریاضی ماجد

سوال ۳۱

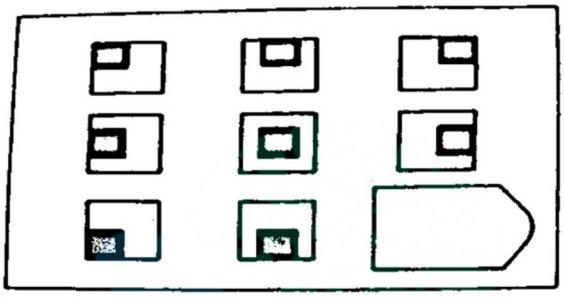

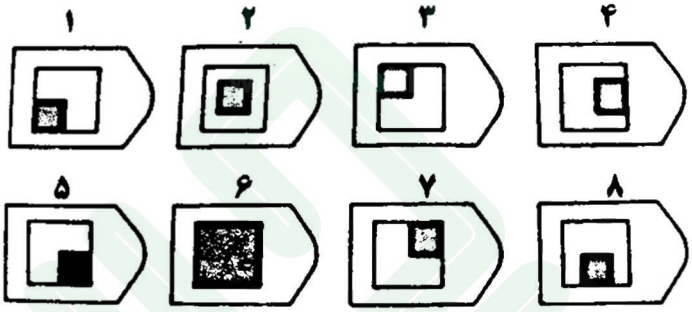

سوال ۳۲

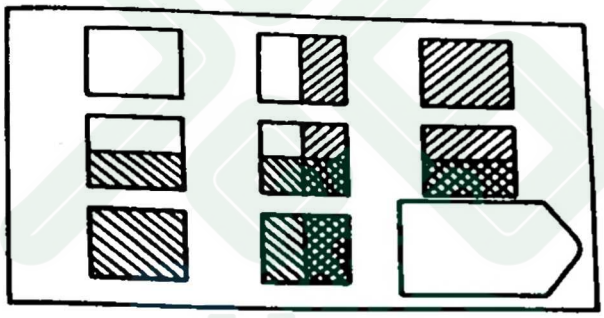

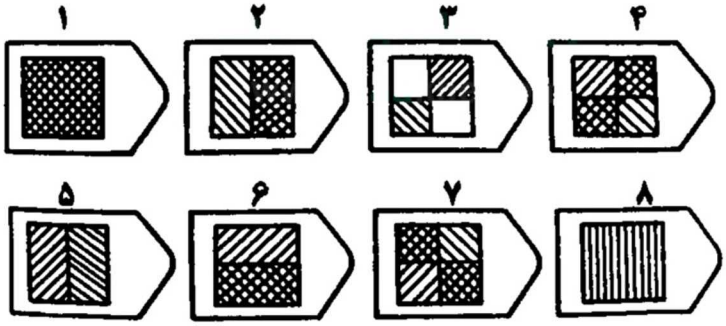

۰۴۱- ۳۳۳۷۴۸۹۵ ۰۹۰۳ ۴۳۲۱ ۷۹۳ majedmath.com

سوال ۳۳

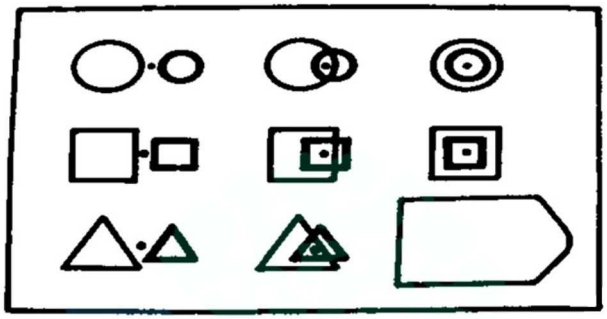

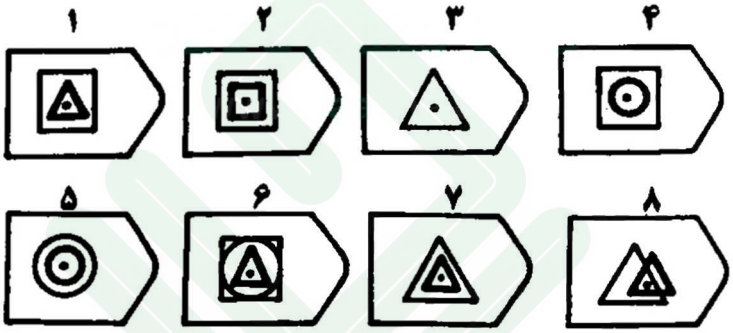

سوال ۳۴

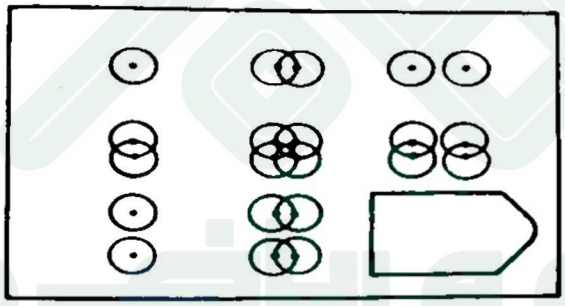

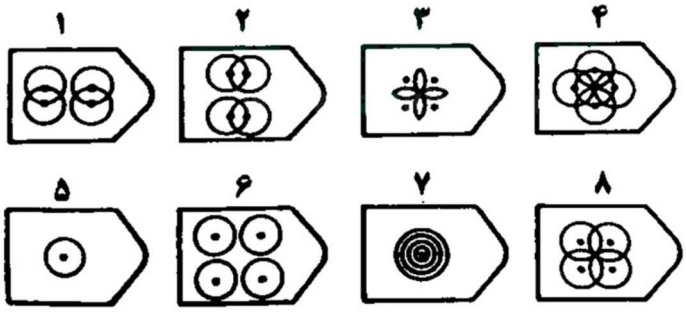

@majedmath_official

مؤسسه هوش و ریاضی ماجد

سوال ۳۵

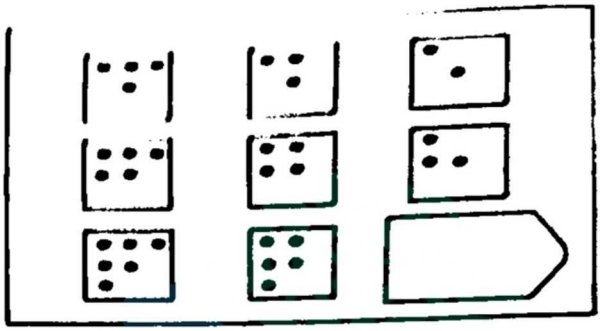

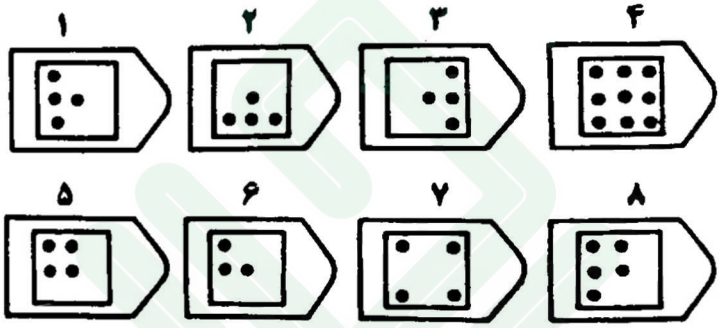

سوال ۳۶

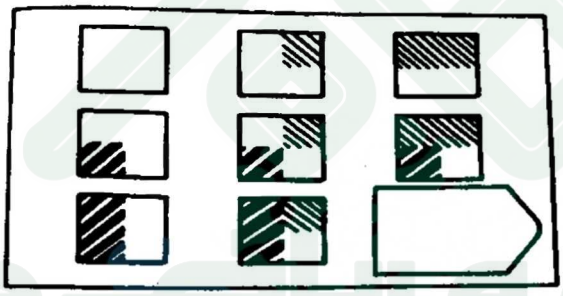

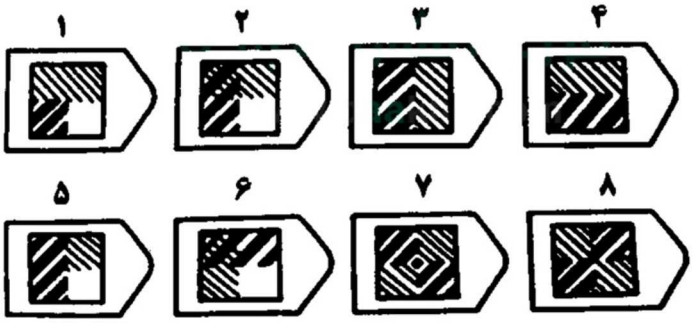

۰۴۱- ۳۳۳۷۴۸۹۵ ۰۹۰۳ ۴۳۲۱ ۷۹۳ majedmath.com

سوال ۳۷

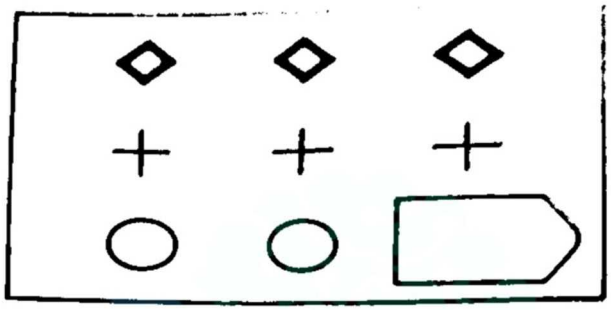

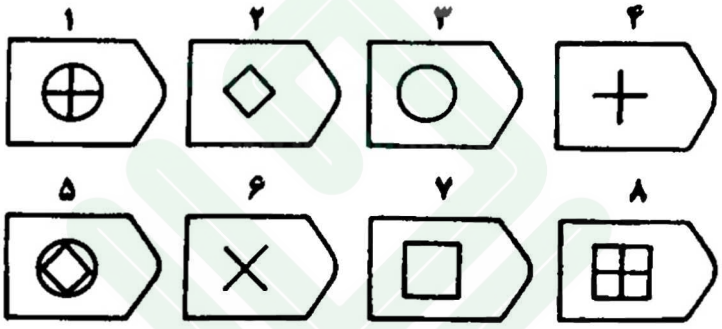

سوال ۳۸

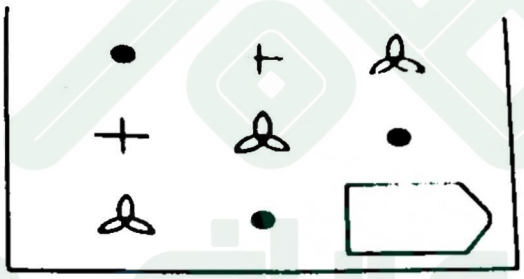

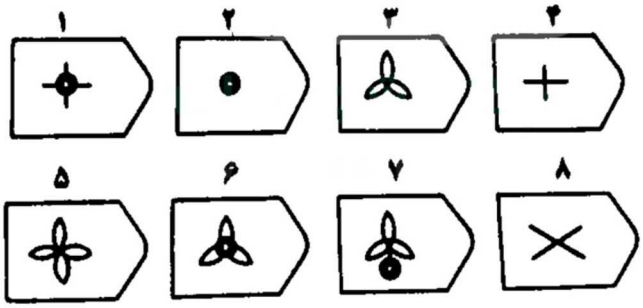

@majedmath_official

مؤسسه هوش و ریاضی ماجد

سوال ۳۹

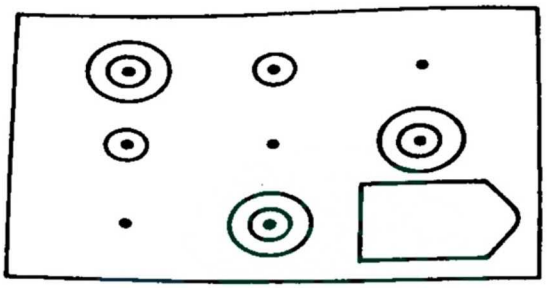

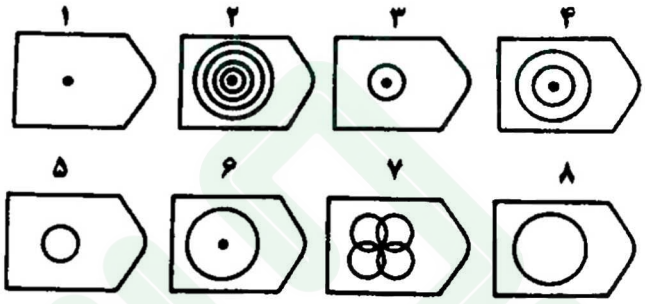

سوال ۴۰

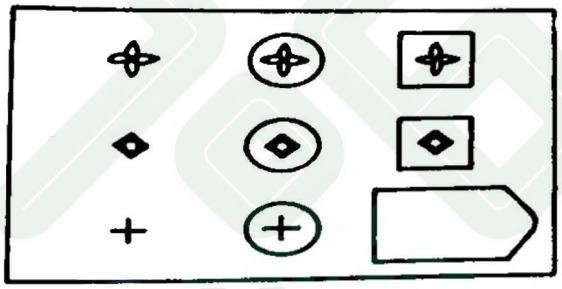

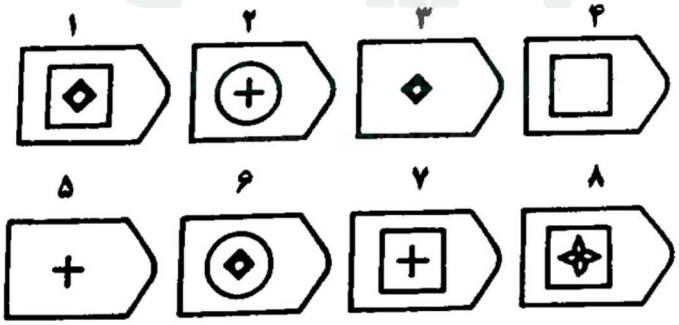

۰۴۱- ۳۳۳۷۴۸۹۵ ۰۹۰۳ ۴۳۲۱ ۷۹۳ majedmath.com

سوال ۴۱

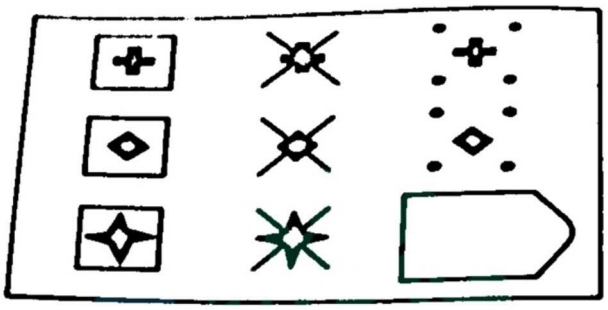

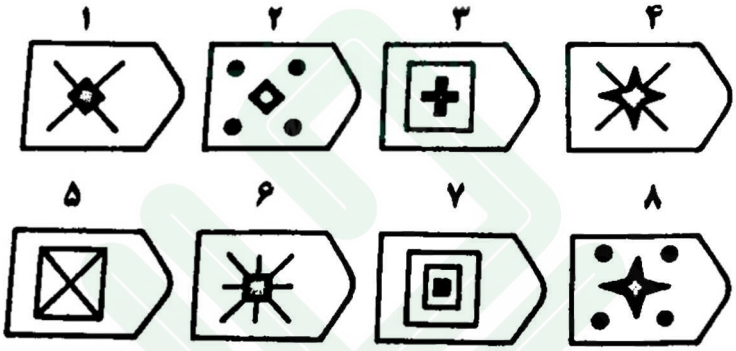

سوال ۴۲

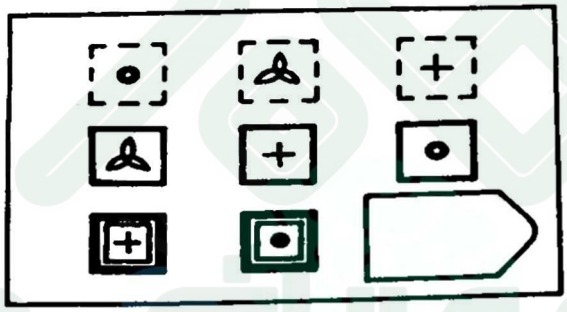

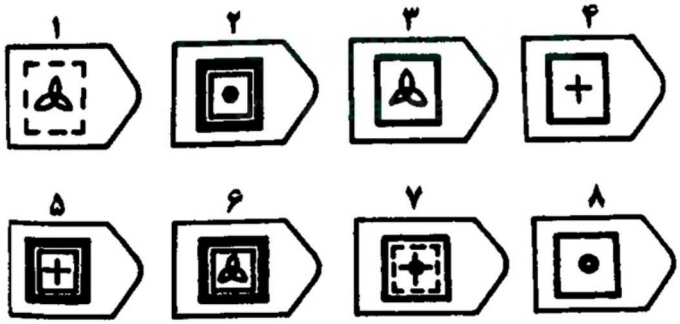

@majedmath_official

مؤسسه هوش و ریاضی ماجد

سوال ۴۳

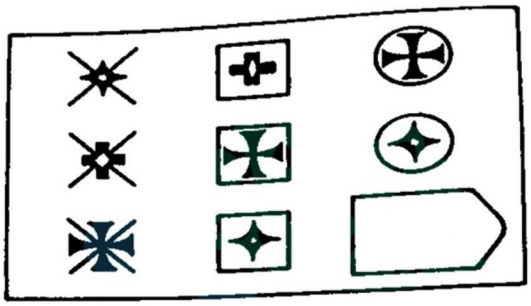

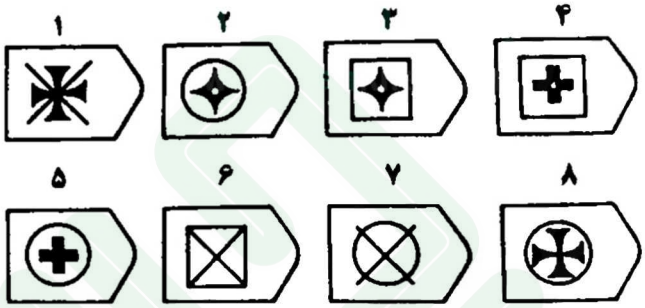

سوال ۴۴

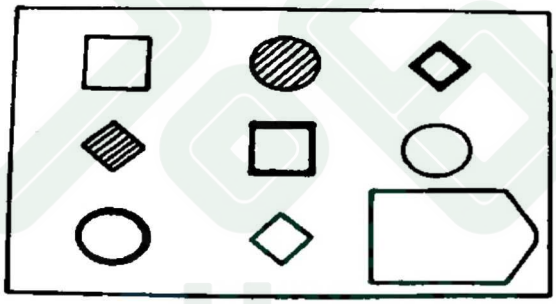

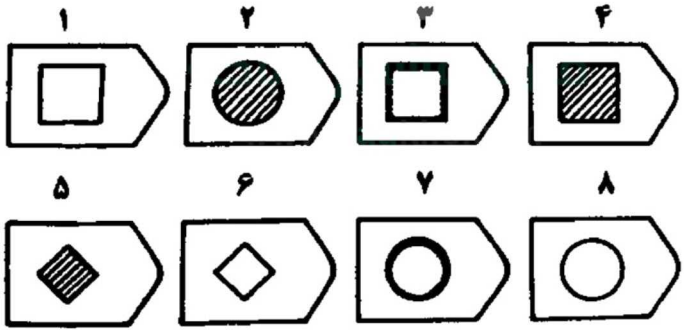

۰۴۱- ۳۳۳۷۴۸۹۵ ۰۹۰۳ ۴۳۲۱ ۷۹۳ majedmath.com

سوال ۴۵

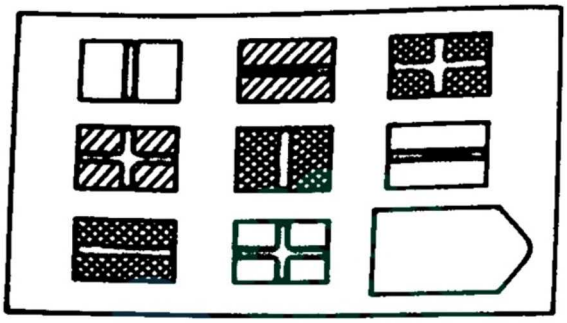

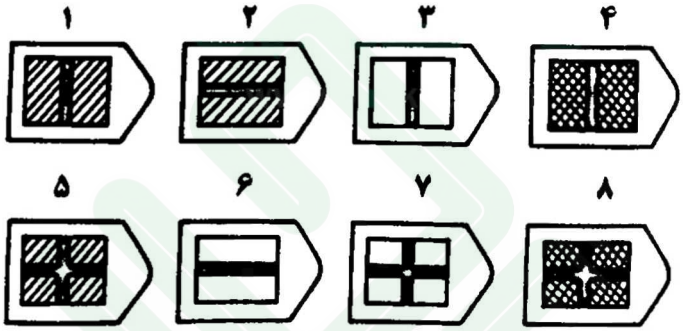

سوال ۴۶

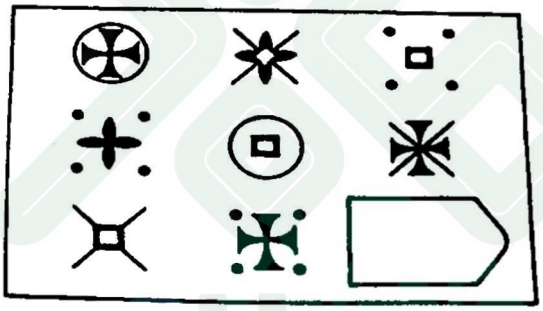

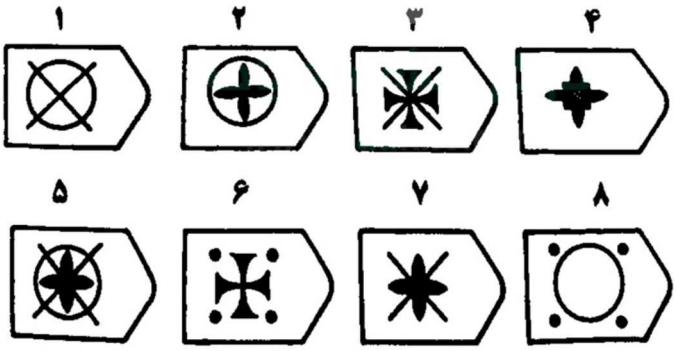

@majedmath_official

مؤسسه هوش و ریاضی ماجد

سوال ۴۷

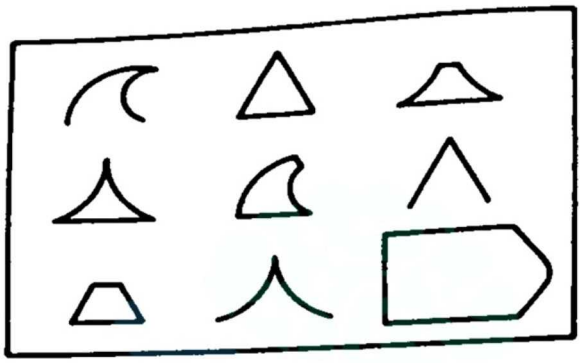

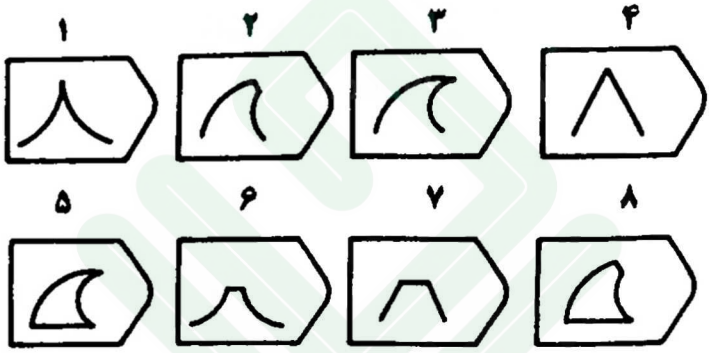

سوال ۴۸

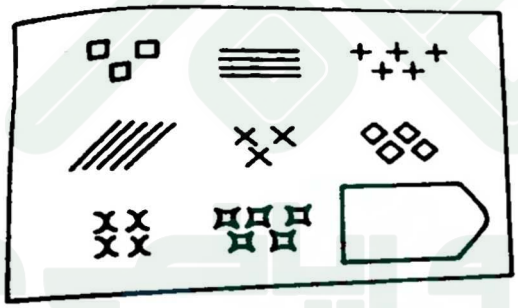

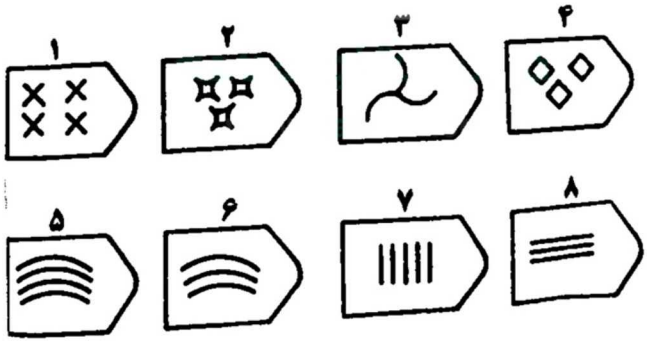

majedmath.com ۰۹۰۳ ۴۳۲۱ ۷۹۳ ۰۴۱- ۳۳۳۷۴۸۹۵

سوال ۴۹

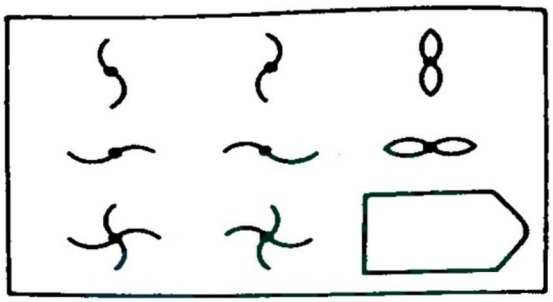

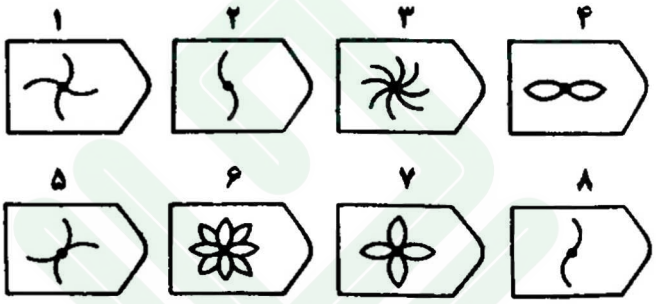

سوال ۵۰

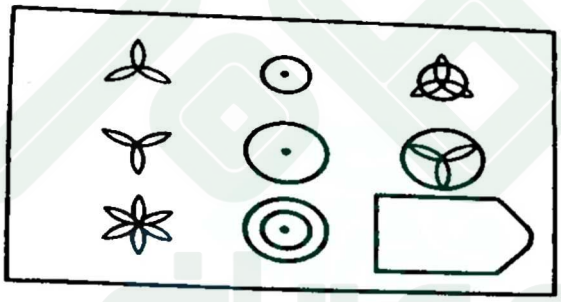

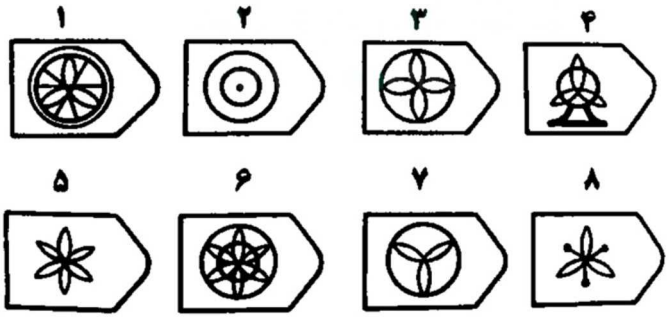

@majedmath_official

مؤسسه هوش و ریاضی ماجد

سوال ۵۱

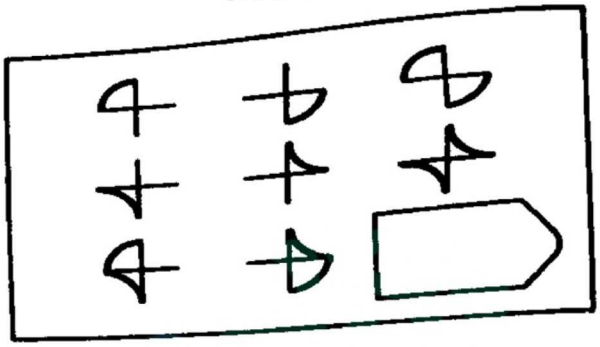

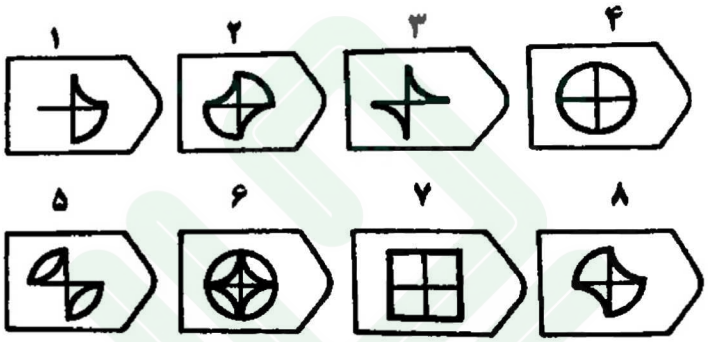

سوال ۵۲

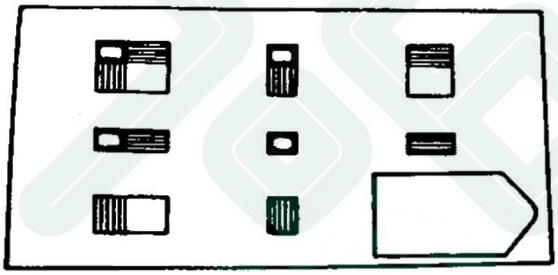

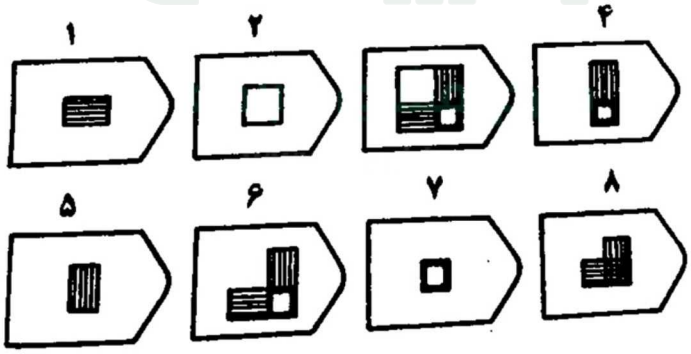

۰۴۱- ۳۳۳۷۴۸۹۵ ۰۹۰۳ ۴۳۲۱ ۷۹۳ majedmath.com

سوال ۵۳

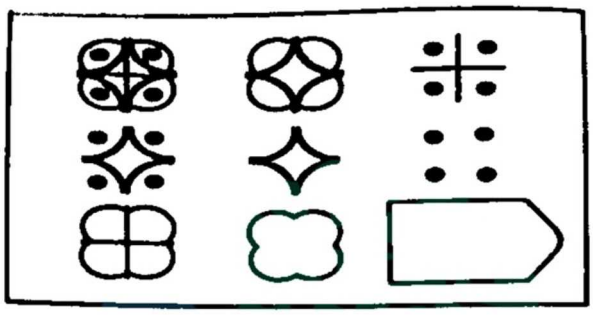

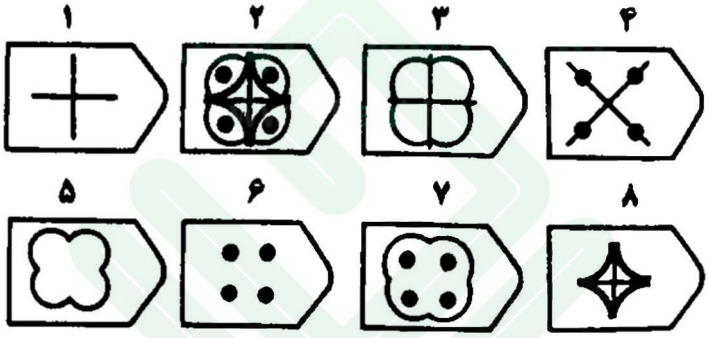

سوال ۵۴

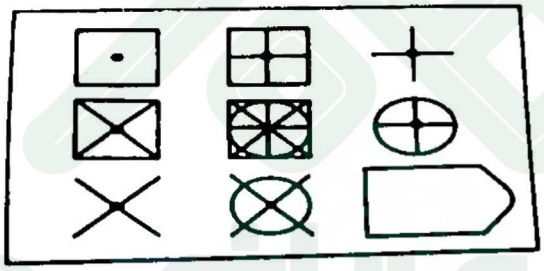

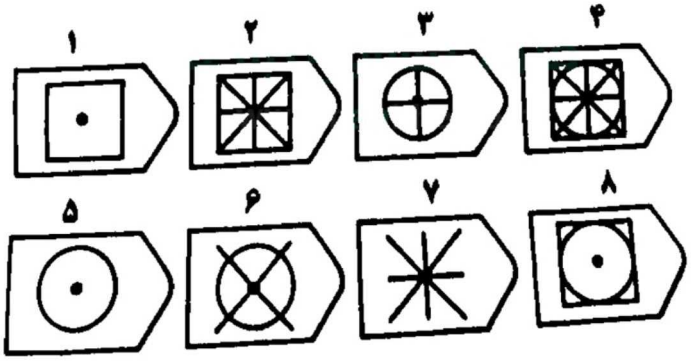

@majedmath_official

مؤسسه هوش و ریاضی ماجد

سوال ۵۵

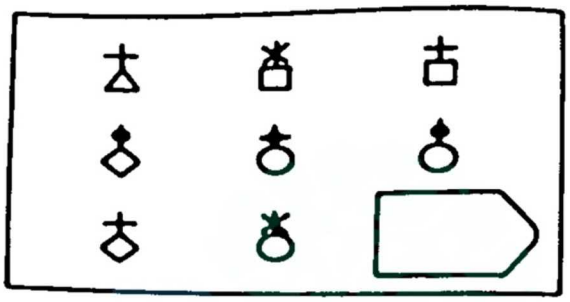

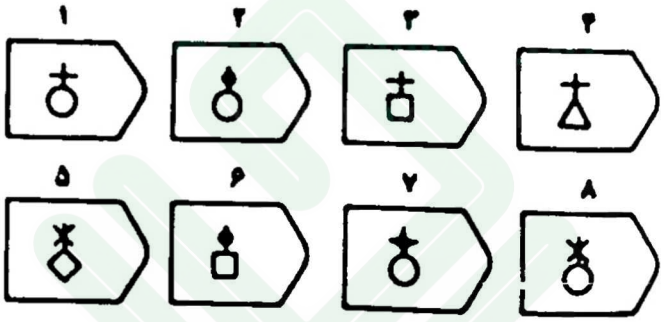

سوال ۵۶

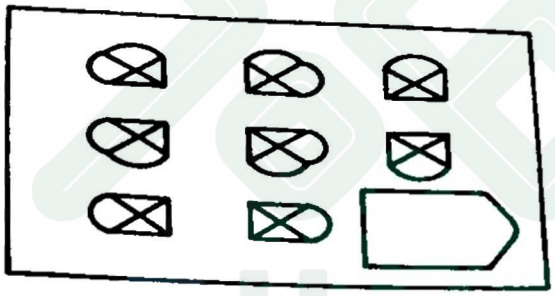

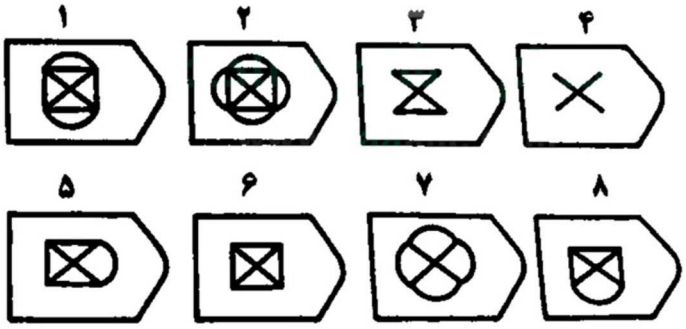

majedmath.com ۰۹۰۳ ۴۳۲۱ ۷۹۳ ۰۴۱- ۳۳۳۷۴۸۹۵

سوال ۵۷

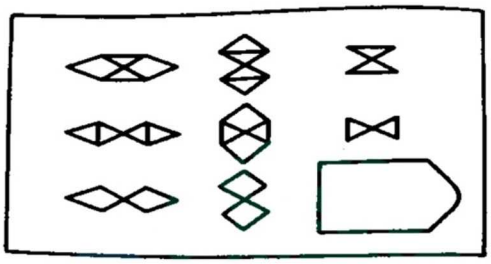

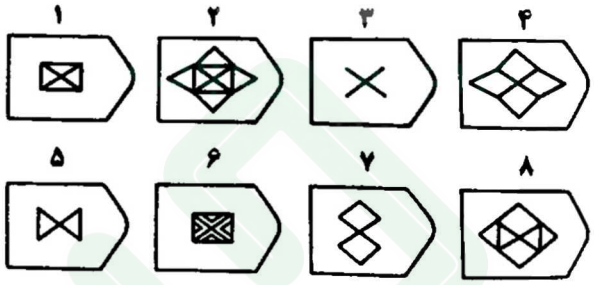

سوال ۵۸

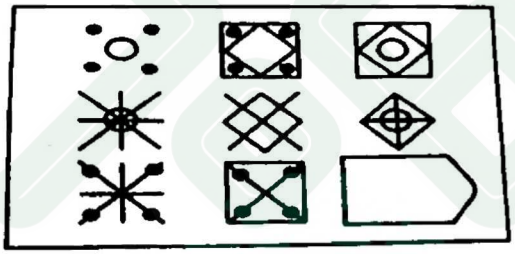

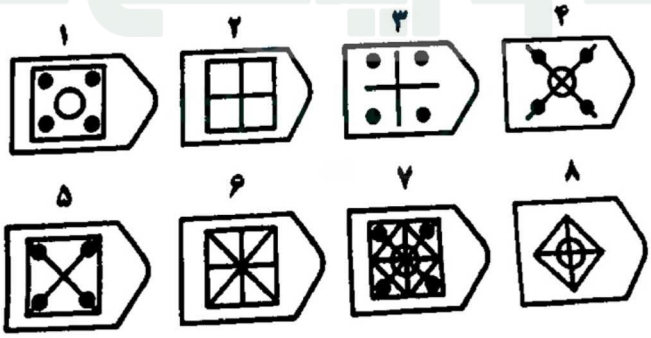

@majedmath_official

مؤسسه هوش و ریاضی ماجد

سوال ۵۹

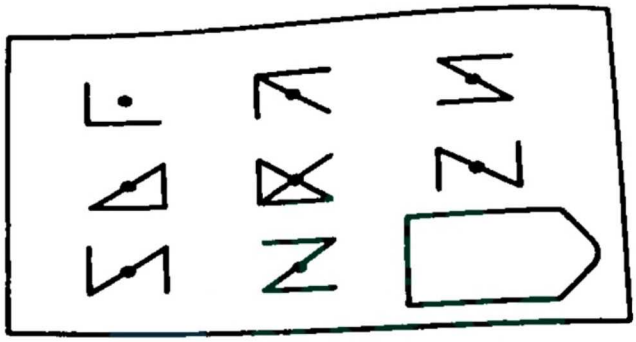

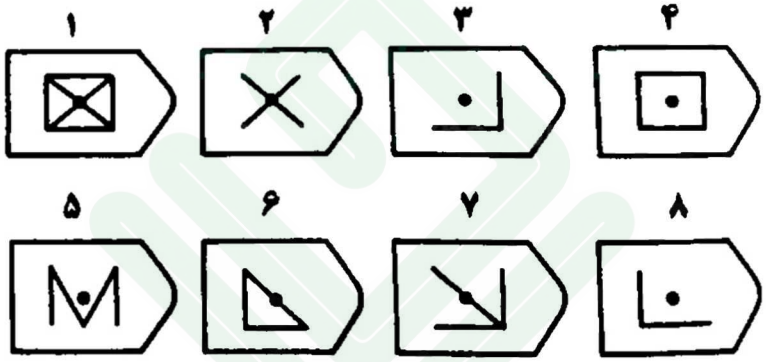

سوال ۶۰

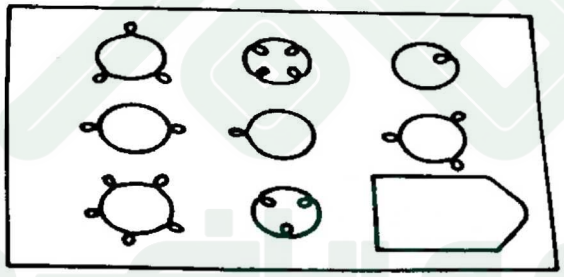

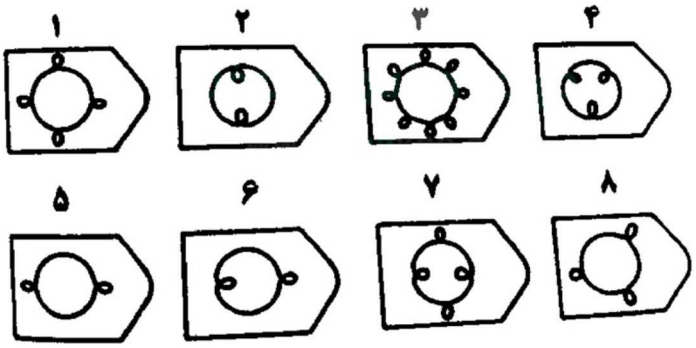

۰۴۱- ۳۳۳۷۴۸۹۵ ۰۹۰۳ ۴۳۲۱ ۷۹۳ majedmath.com

پاسخنامه آزمون تیزهوشان ششم به هفتم سال ۹۷ - ۹۸

شماره سوال	پاسخ صحیح	شماره سوال	پاسخ صحیح	شماره سوال	پاسخ صحیح
۱	۴	۲۱	۴	۴۱	۸
۲	۵	۲۲	۳	۴۲	۶
۳	۱	۲۳	۴	۴۳	۵
۴	۲	۲۴	۵	۴۴	۴
۵	۶	۲۵	۸	۴۵	۱
۶	۳	۲۶	۲	۴۶	۲
۷	۶	۲۷	۳	۴۷	۵
۸	۲	۲۸	۸	۴۸	۶
۹	۱	۲۹	۷	۴۹	۷
۱۰	۳	۳۰	۴	۵۰	۶
۱۱	۴	۳۱	۵	۵۱	۸
۱۲	۵	۳۲	۱	۵۲	۲
۱۳	۲	۳۳	۷	۵۳	۱
۱۴	۶	۳۴	۶	۵۴	۵
۱۵	۱	۳۵	۱	۵۵	۶
۱۶	۲	۳۶	۲	۵۶	۳
۱۷	۱	۳۷	۳	۵۷	۳
۱۸	۳	۳۸	۴	۵۸	۲
۱۹	۵	۳۹	۳	۵۹	۴
۲۰	۶	۴۰	۷	۶۰	۵